**4**

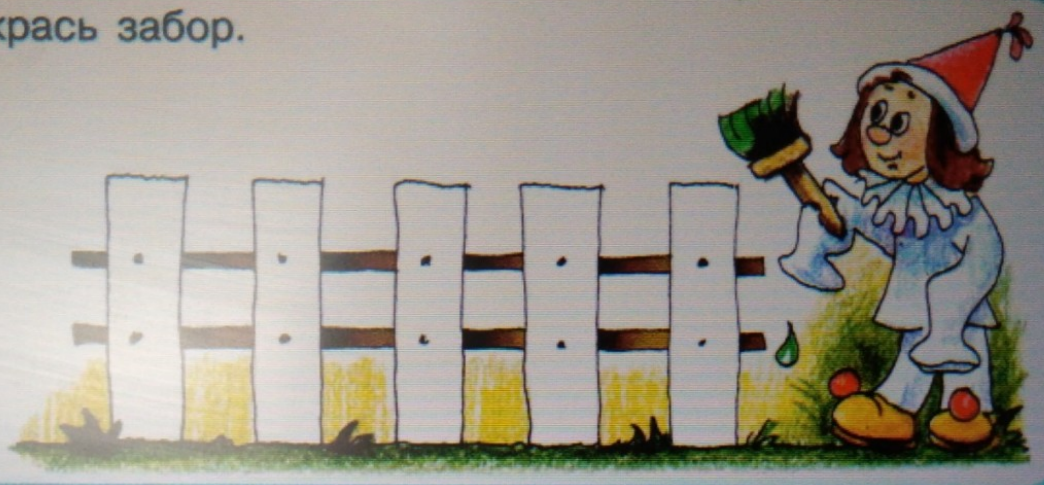

Раскрась забор.

- 1
- 5
- 2
- 4
- 3

**5**

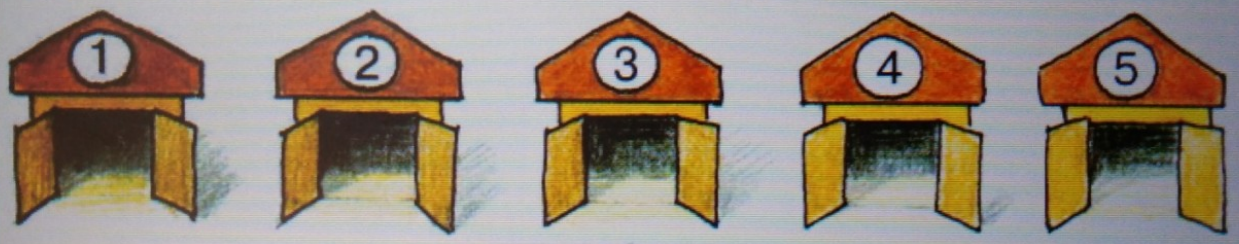

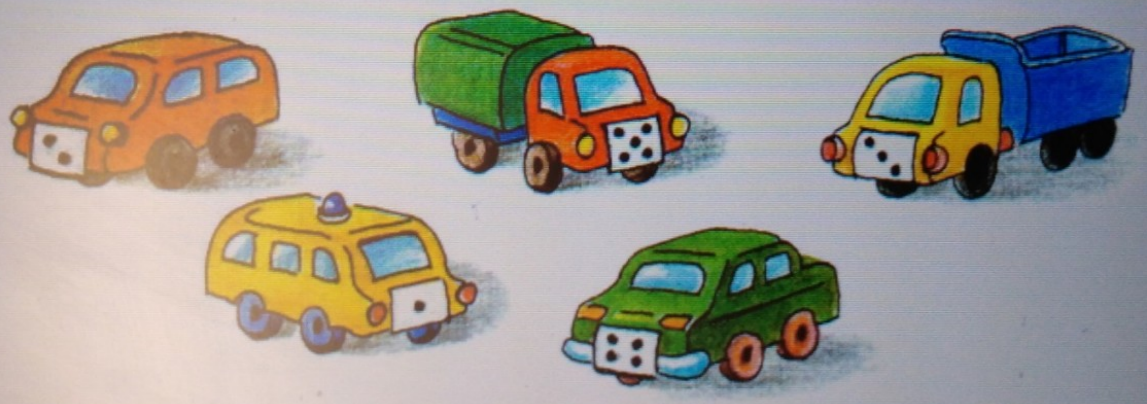

Расставь машинки в гаражи.

**6**

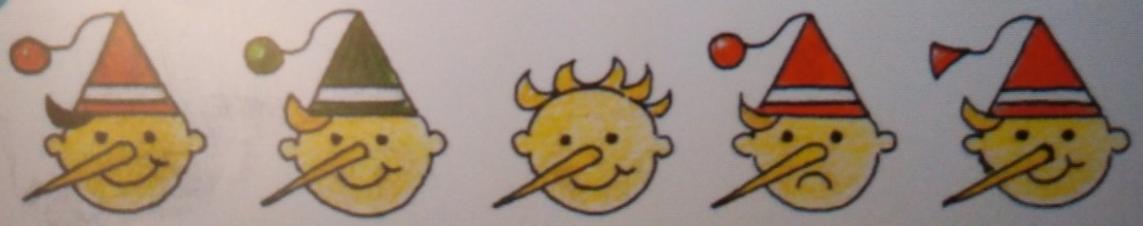

Какой рисунок лишний? Почему?

**1**

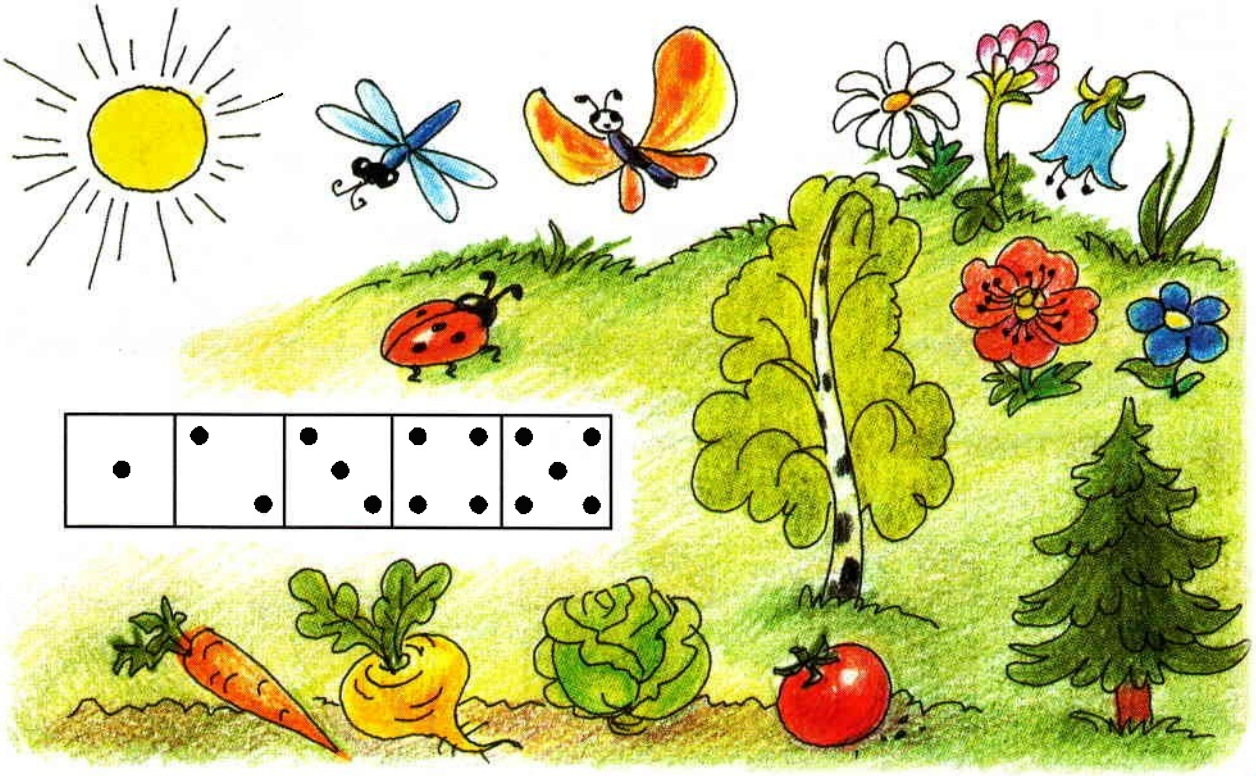

Обведи предметы, которые можно назвать одним словом. Соедини группы предметов и точки.

**2**

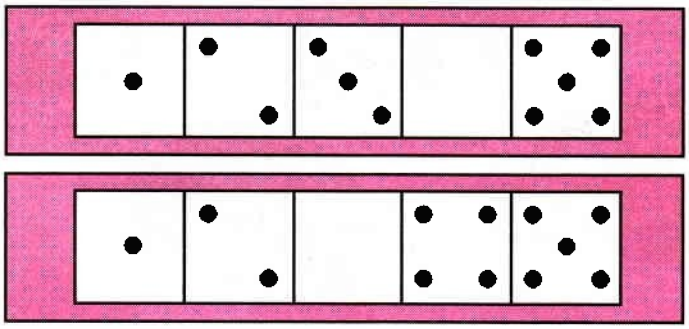

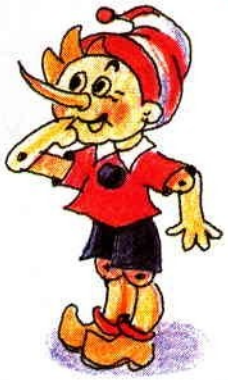

Поставь нужное количество точек.

**3** Какое число надо поставить на свободное место?

1 3 4 5

1 2 3 4

3 2 5 4